PEPERIKSAAN ONLINE

PEMBANTU PENERANGAN S19

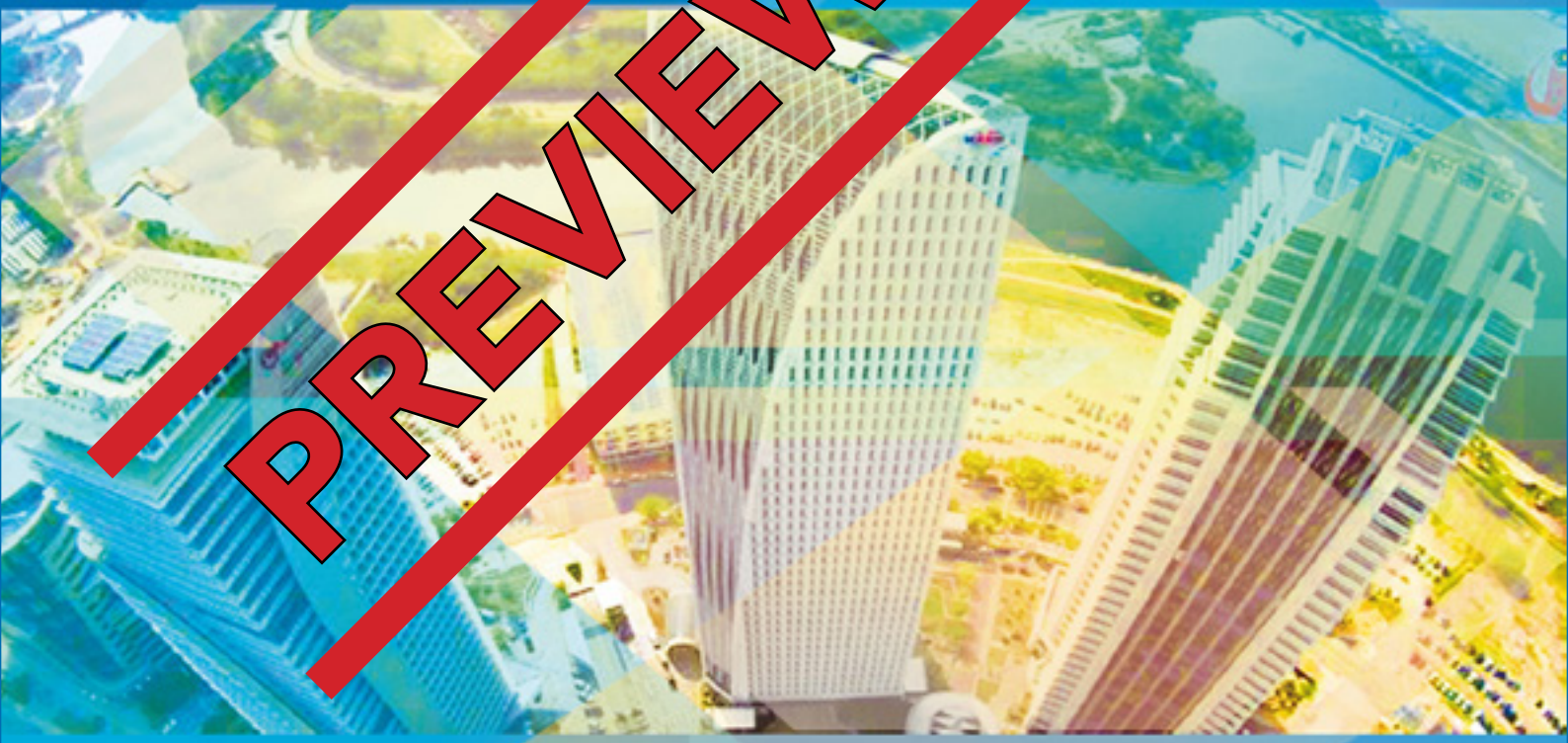

PREVIEW COPY

TiM Infokerjaya

SEKSYEN A
DAYA MENYELESAIKAN MASALAH

Nota Matematik, Konsep Matematik, Formula Matematik, Soalan & Jalan Penyelesaian

PREVIEW COPY

Zone Explore Sudut Dongak & Sudut Tunduk

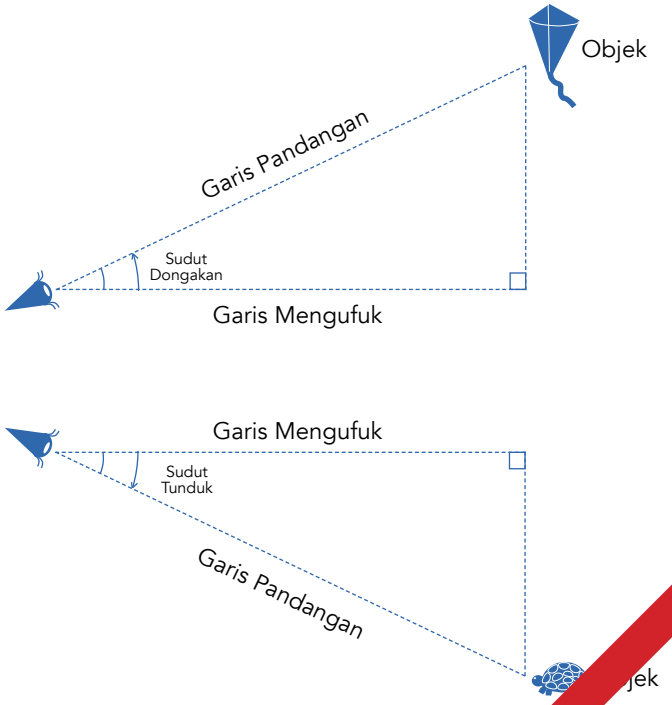

Penting!

Garis pandangan adalah garisan daripada point permulaan pandangan [illegible] arah objek.

Garis mengufu[illegible]alah garis melintang d[illegible]da point pandang[illegible]n membent[illegible] sudut S[illegible]engan ke[illegible] obje[illegible]

[illegible]ut dong[illegible]n s[illegible]ut [illegible]unduk boleh [illegible]kan dengan [illegible] Theo[illegible] Pyt[illegible]ora[illegible]

Aplikasi Konsep Sudut Dong[illegible] & Sudu[illegible]unduk

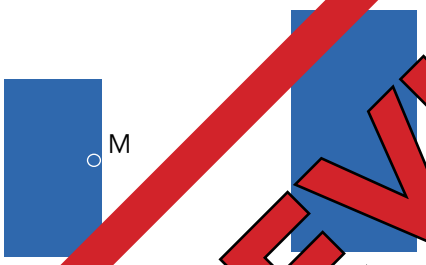

Contoh : 2 bon[illegible] A dan B diletakkan pada keadaan i[illegible] 60 cm. [illegible]gkah A mempunyai ketinggian 50 cm, [illegible]ongkah B [illegible]n tinggi 25 cm daripada bongkah A. Satu titik M [illegible]dakan dengan ketinggian 30 cm daripada aras b[illegible]n bongkah A. Tentukan sudut dongak point M ke[illegible] puncak bongkah B dan sudut tunduk point M [illegible]da aras bawah bongkah B.

PENYELESA[illegible]

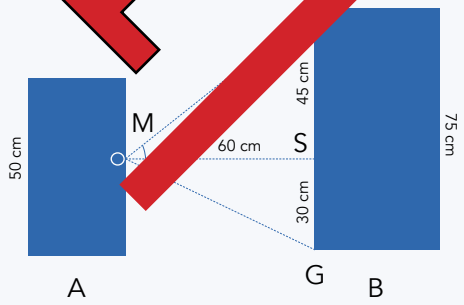

1. Kumpulkan semua maklumat yang diberikan dalam bentuk gambar rajah disebelah.

2. Sudut dongak = Sudut SMP

Tan sudut SMP = 45 cm / 60 cm
Sudut SMP = $\tan^{-1}$ (45/60)
Sudut SMP = 36.87°

3. Sudut tunduk = Sudut SMG

Tan sudut SMG = 30 cm / 60 cm
Sudut SMG = $\tan^{-1}$ (30/60)
Sudut SMG = 26.57°

PREVIEW COPY

Zone Explore — Nombor Asas 2, 5 & 8

Nombor Asas 2 = 0, 1

Nombor Asas 5 = 0, 1, 2, 3, 4

Nombor Asas 8 = 0, 1, 2, 3, 4, 5, 6, 7

Penting!

Nombor asas 10 boleh ditulis seperti berikut 486_{10} atau seperti berikut 486

Nilai Tempat

Setiap digit dalam nombor mempunyai nilai tertentu mengikut nilai tempatnya.
Nilai suatu digit = Digit x Nilai Tempat

Nilai Digit = Digit x Nilai Tempat

Nilai Tempat Asas 2	2^5	2^4	2^3	2^2	2^1	2^0
Nilai Tempat Asas 5	5^5	5^4	5^3	5^2	5^1	5^0
Nilai Tempat Asas 8	8^5	8^4	8^3	8^2	8^1	8^0

CONTOH 1

Nilai tempat bagi digit 2 dalam nombor 7264_8

8^3	8^2	8^1	8^0
7	2	6	4

Nilai digit 2 = 2 x 8^2 = 128

CONTOH 2

Nilai tempat bagi digit 3 dalam nombor 43142_5

5^4	5^3	5^2	5^1	5^0
4	3	1	4	2

Nilai digit 3 = 3 x 5^3 = 375

Penukaran Nombor Asas

Nombor asas 2, 5 & 8 dapat ditukar kepada nombor asas 10 atau boleh ditukarkan kepada nombor asas antara sama lain.

Asas 2, 5 & 8 cerakin kepada asas 10

Tukar 1011_2 kepada asas 5
Tukar 443_5 kepada asas 8

Langkah 1
Cerakinkan terlebih dahulu menjadi asas 10

Kaedah : Pembahagian Berulang

Tukarkan nombor 314_{10} kepada nombor asas 5

5	3	1	4	
5		6	2	4 Baki
5		1	2	2
5			2	2
			0	2

Oleh itu, 314_{10} kepada asas 5 = 2224_5

Penukaran nombor 314_{10} kepada nombor asas 2, 5 atau 8 adalah menggunakan kaedah ini.

Langkah 2
Lakukan pembahagian berulang

Daripada asas 10, lakukan pembahagian berulang

Kaedah : Cerakin

Tukarkan nombor 2224_5 kepada asas 10

5^3	5^2	5^1	5^0
2	2	2	4

$= 2 \times 5^3 + 2 \times 5^2 + 2 \times 5^1 + 4 \times 5^0$
$= 250 + 50 + 10 + 4$
$= 314_{10}$

Oleh itu, $2224_5 = 314_{10}$ dalam asas 10.

Sebarang nombor asas 2, 5 atau 8 perlu dicerakinkan untuk mendapat nombor asas 10.

PREVIEW COPY

30 CONTOH SOALAN

DAYA MENYELESAIKAN MASALAH & JAWAPAN

Ini Bukan Soalan Bocor. Hanya Contoh Sahaja

(Masa : 25 Minit)

PREVIEW COPY

1. Sebuah kedai kek boleh menghasilkan 3[illegible] biji kek [illegible]fin dalam masa sejam. Jika kilang itu boleh menjual 350[illegible] biji kek [illegible] berapa[illegible] masa yang diperlukan untuk mengh[illegible]kan kek m[illegible]fin itu [illegible]lam ma[illegible]atu minggu?

A. 51 jam 20 [illegible]
B. 16 jam [illegible] min
C. 10[illegible]m 20 m[illegible]
D. [illegible] jam 40 [illegible]

2. [illegible]asan be[illegible] bandar Q [illegible]da jam 1200 untuk memandu sejauh 247 km [illegible]ika purata laju [illegible] dua jam yang pertama ialah 46 km/j, hitu[illegible]g dia [illegible]u memandu untuk baki perjalanan itu supaya [illegible]ke ban[illegible] Q pada jam 1515.

A. [illegible]0 km/j
B. 122 km/j
C. 124 km/j
D. 126 km/j

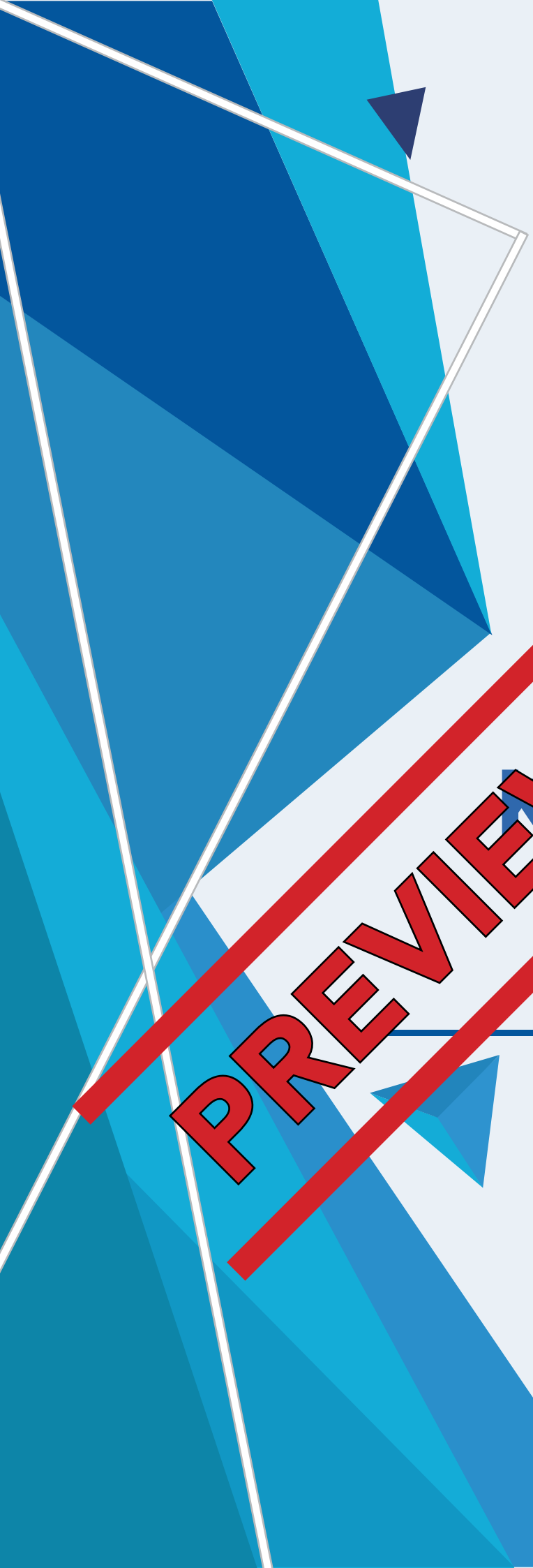

SEKSYEN B
KEFAHAMAN BAHASA INGGERIS

Nota Tatabahasa Bahasa Inggeris, Soalan & Jawapan

PREVIEW COPY

7. PREPOSITION

Preposition (Kata Depan) adalah kata atau kelompok kata yang di[illegible]akkan di depan kata benda atau kata ganti untuk menunjukkan hubun[illegible] letak, arah, atau waktu dengan kata benda tersebut. Contoh seperti at, i[illegible]y dan o[illegible].

Contoh :

- Turn right ***at*** the junction
- Zamri lives ***in*** Kanada
- His office is ***on*** the third [illegible]or
- He go to school ***by***

8. C[illegible]JUNC[illegible]ON

Coni[illegible]tion (K[illegible]bung) a[illegible]ah kata yang menghubungkan kata, kl[illegible]sa, ayat, [illegible] perenggan. [illegible]ontoh-contoh conjunction adalah seperti berikut.

C[illegible]ntoh :

- [illegible] (kerana)
  and (dan)
- nor (tidak juga)
- but (tetapi)
- or (atau)
- yet (tetapi)
- so (jadi)

PREVIEW COPY

30 CONTOH SOALAN

KEFAHAMAN BAHASA INGGERIS & JAWAPAN

Ini Bukan Soalan Bocor. Hanya Contoh Sahaja

(Masa : 30 Minit)

PREVIEW COPY

1. They were kind enough to _____ me with a[illegible]e to th[illegible]n stat[illegible].

A. accommodate
B. acommodate
C. accomodate
D. acomodate

2. Which of these [illegible]tences [illegible]**wr[illegible]ng** prepositi[illegible]?

A. She sa[illegible]ac[illegible] fro[illegible] Umar.
[illegible] He [illegible]rks [illegible]e j[illegible]b durin[illegible]e day and another on night.
C. [illegible]e w[illegible]e in the mid[illegible] of the storm.
D. He ha[illegible]ym clas[illegible] addition to his regular classes today.

"C[illegible] you borrow [illegible]e some cash as I need to pay my tuition fees [illegible]gently?" Whi[illegible]word needs to be changed?

[illegible] Can
B. cash
C. borrow
D. urgently

PENYELESAIAN DAYA MENYELESAIKAN MASALAH

1. Jawapan : D. 81 jam 40 min

300 biji = 1 jam

3500 biji = (1 jam)/(300 biji) x 3500 biji

= 11.6667 jam

Untuk satu minggu,

= 11.6667 jam x 7 hari

= 81.6667 jam

= 81 jam + 0.6667 jam

= 81 jam (0.6667 x 60) minit

= 81 jam 40 min

2. Jawapan : C. 24 km/j

Laju = Jarak / Masa

Jarak = Laju x Masa

= 46 km/j x 2 jam

= 92 km (Jarak perjalanan untuk 2 jam pertama)

Baki untuk jarak perjalanan berikutnya;

247 km – 92 km = 155 km

Maka untuk baki perjalanan supaya dapat sampai pada jam 1515:

Laju = Jarak /Masa

= 155 km / (3.15 – 12.00 – 2 jam pertama)

= 155 km / 1 jam 15 min --> minit perlu ditukar ke unit jam

= 155 km / 1.25 jam

= 124 km/j

PREVIEW COPY

JAWAPAN KEFAHAMAN BAHASA INGGERIS

1. A. accommodate
2. B. He works one job during the day and another on night.
3. C. borrow
4. B. misspelled
5. D. Certainly.
6. B. vanilla pudding with caramel drizzle
7. D. humorous
8. B. the crowd
9. D. calander
10. A. Priyanka has beautiful big dark brown eyes
11. C. came up
12. C. add up
13. D. All the students were eager to see the new headmaster of the school.
14. B. appearance of a person
15. B. the tsunami
16. C. Four
17. C. very best
18. B. I thought deeply about what had happened.
19. [illegible] donate [illegible] prescription drugs or medications from your personal supply
20. C. He [illegible] the handbag for Bella but it was extremely expensive.
21. C [illegible]
22. [illegible] unlikely. The correct prefix is unlikely.
23. [illegible] bought a bunch of grapes and I ate them all.
24. B The cars [illegible] by so fast that they were just a blur.
25. A Rashad understood the case well
26. A Whether to make the planet Mars habitable for human beings or to leave it as it is
27. D Mars has water
28. B liquifying its ice caps and emitting the greenhouse gases
29. D produce more airborne dust through cloud formation and rain
30. A People who are very interested in and involved with a particular subject

PREVIEW COPY

30 OBJEKTIF

KERTAS JAWAPAN DAYA MENYELESAIKAN MASALAH

Nama :

Tarikh :

Masa : 25 minit

1.	A	B	C	D	11.	A	B	C	D	21.	A B C D
2.	A	B	C	D	12.	A	B	C	D	22.	A B C D
3.	A	B	C	D	13.	A	B	C	D	23.	A B C D
4.	A	B	C	D	14.	A	B	C	D	24.	A B C D
5.	A	B	C	D	15.	A	B	C	D	25.	A B C D
6.	A	B	C	D	16.	A	B	C	D	26.	A B C D
7.	A	B	C	D	17.	A	B	C	D	27.	A B C D
8.	A	B	C	D	18.	A	B	C	D	28.	A B C D
9.	A	B	C	D	19.	A	B	C	D	29.	A B C D
10.	A	B	C	D	20.	A	B	C	D	30.	A B C D

PREVIEW COPY

Nota :
1. Untuk tujuan latih tubi anda perlu menjawab semua 30 soalan ini dalam masa 30 minit masa cadangan.
2. Anda perlu peruntukan masa 1 - 2 minit sebagai masa 'kecederaan' untuk menyemak semua jawapan.
3. Anda perlu meletakkan sasaran 95% (28 soalan dijawab betul) sehingga 100% jawapan betul (disarankan).

30 OBJEKTIF

KERTAS JAWAPAN KEFAHAMAN BAHASA INGGERIS

PREVIEW COPY

Nama :

Tarikh :

Masa : 30 minit

1.	A	B	C	D	11.	A	B	C	D	21.	A	B	C	D
2.	A	B	C	D	12.	A	B	C	D	22.	A	B	C	D
3.	A	B	C	D	13.	A	B	C	D	23.	A	B	C	D
4.	A	B	C	D	14.	A	B	C	D	24.	A	B	C	D
5.	A	B	C	D	15.	A	B	C	D	25.	A	B	C	D
6.	A	B	C	D	16.	A	B	C	D	26.	A	B	C	D
7.	A	B	C	D	17.	A	B	C	D	27.	A	B	C	D
8.	A	B	C	D	18.	A	B	C	D	28.	A	B	C	D
9.	A	B	C	D	19.	A	B	C	D	29.	A	B	C	D
10.	A	B	C	D	20.	A	B	C	D	30.	A	B	C	D

Nota :
1. Untuk tujuan latih tubi anda perlu menjawab semua 30 soalan ini dalam masa 30 minit masa cadangan.
2. Anda perlu peruntukan masa 1 - 2 minit sebagai masa 'kecederaan' untuk menyemak semua jawapan.
3. Anda perlu meletakkan sasaran 95% (28 soalan dijawab betul) sehingga 100% jawapan betul (disarankan).

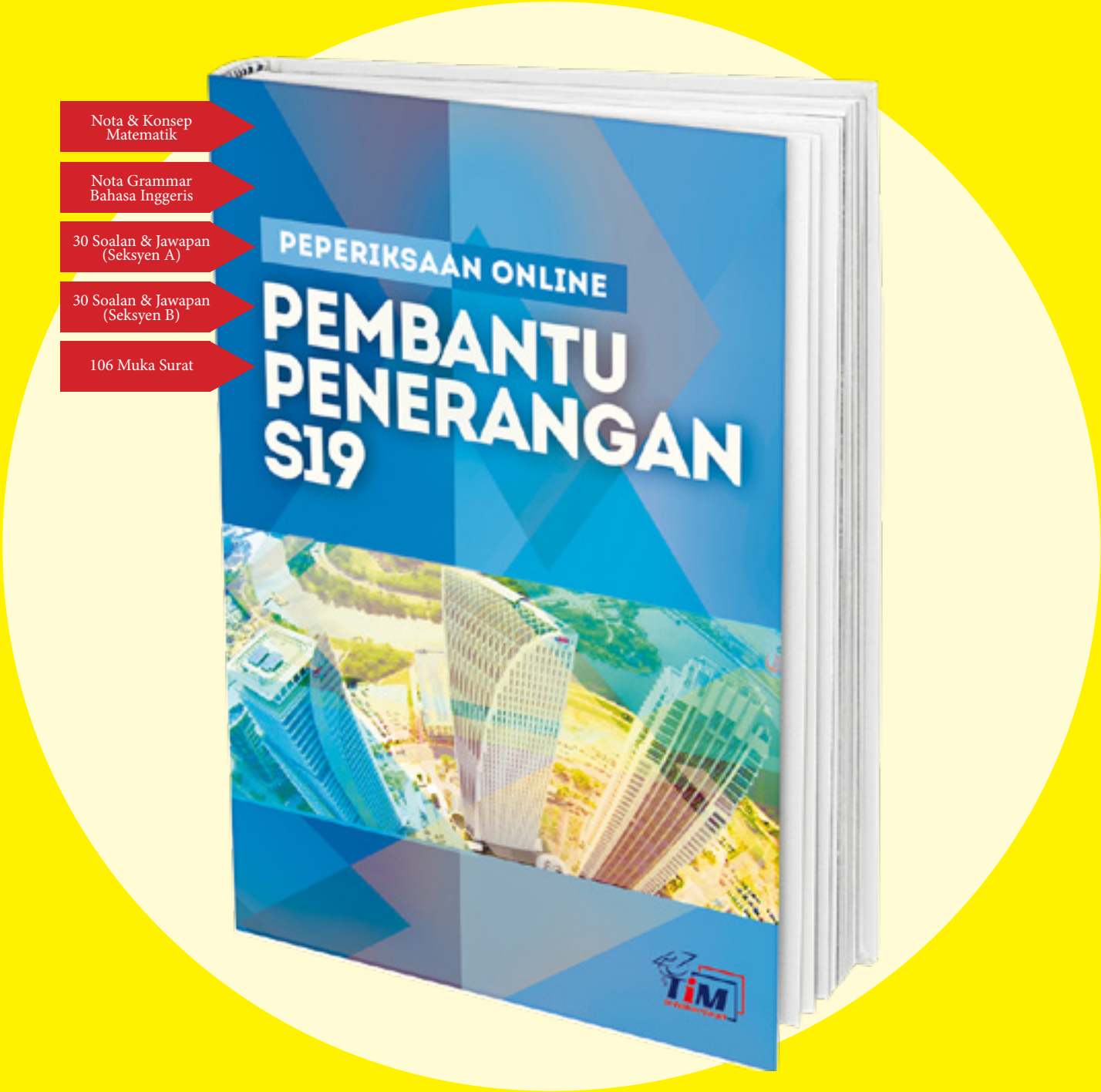

Tempah Versi Penuh Peperiksaan Online Pembantu Penerangan S19 Di Sini

https://infokerjaya.groovepages.com/pembantupenerangan

CARA PEMBELIAN
(Bayaran Manual)

1. Pilih pakej anda dengan klik link **page 13**. Ada beberapa pakej disediakan untuk keperluan anda. Kemudian anda akan di bawa ke laman ini. Masukkan **email** anda di **bahagian bawah**.

- PASTIKAN anda taip dengan betul. **Kesilapan pada email** ini akan menyebabkan anda tak dapat akses ke laman download. Baca dan tick pada 'Syarat & Terma Pembelian' dan klik Proceed to checkout *(banyak kes pelanggan tak dapat akses sebab taip salah email mereka).*

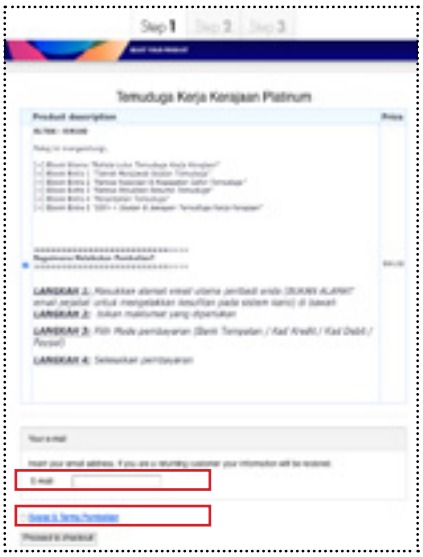

2.

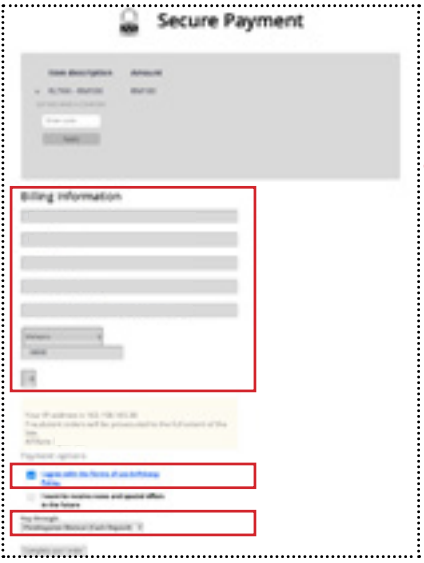

Isikan butiran anda pada Billing Information. TICK pada **"I agree with the Term of use & Privacy Policy"**

- Pilih cara bayaran. Untuk bayaran manual, pilih **OPTION** seperti di bawah. Klik Complete your order.

(Tim Infokerjaya mematuhi Personal Data Protection Act – PDPA).

3.

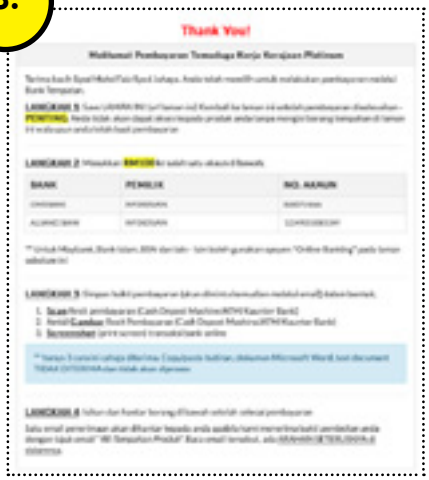

4. Selepas selesai pembayaran, isi borang yang diberikan dengan **4 maklumat** transaksi anda (kaedah bayaran, tarikh, masa dan rujukan bayaran)

Selepas itu klik **"HANTAR BORANG"**

- Anda akan dibawa ke laman yang memberikan nombor akaun Tim Infokerjaya.
- Masukkan jumlah yang dinyatakan ke akaun yang diberikan dan **AMBIL GAMBAR/SCAN** resit pembayaran

5. Anda akan dibawa ke laman ini memberikan maksud kami telah menerima borang anda. Tetapi borang anda **BELUM DIPROSES**.

- Ianya hanya akan diproses bila anda selesaikan **LANGKAH 6!**

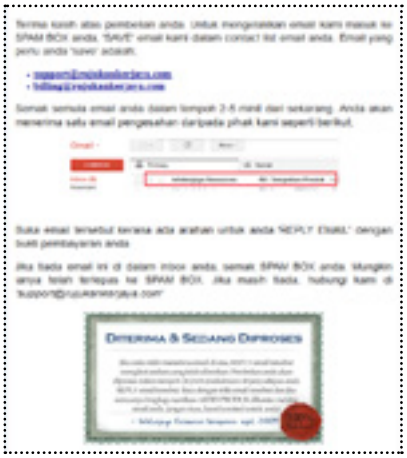

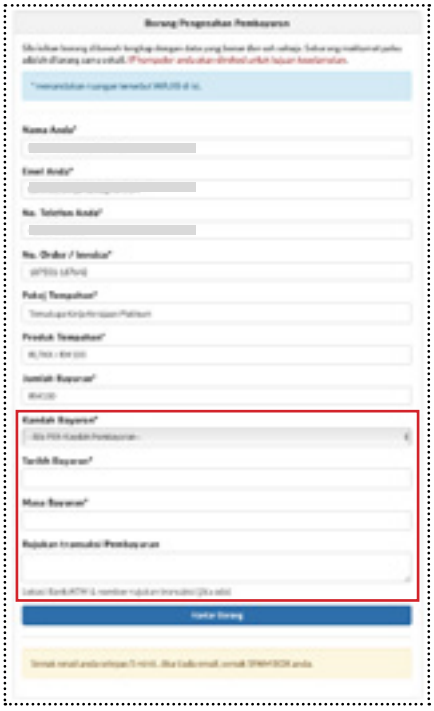

6.

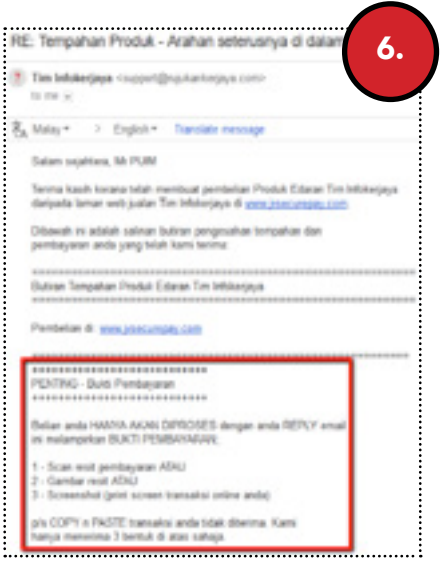

Dalam **tempoh 5 minit**, semak email anda. Jika tiada di inbox, semak di **SPAM BOX** atau search email **support@rujukankerjaya.com** dalam email anda.

(Jika tiada juga ERTINYA anda salah isikan email semasa proses isi borang. Ulang semula proses pembelian)

REPLY EMAIL ini dengan melampirkan resit transaksi **LANGKAH 3** sebelum ini. Jika anda tak reply dengan resit, tempahan anda **TIDAK AKAN DIPROSES.**

CARA PEMBELIAN
(Online Banking BillPlz)

1. Pilih pakej anda dengan klik link **page 13**. Ada beberapa pakej disediakan untuk keperluan anda. Kemudian anda akan di bawa ke laman ini. Masukkan **email** anda di **bahagian bawah**.

- PASTIKAN anda taip dengan betul. **Kesilapan pada email** ini akan menyebabkan anda tak dapat akses ke laman download. Baca dan tick pada 'Syarat & Terma Pembelian' dan klik Proceed to checkout *(banyak kes pelanggan tak dapat akses sebab taip salah email mereka).*

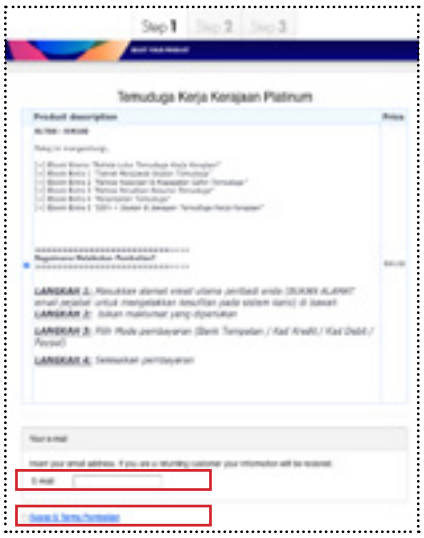

2.

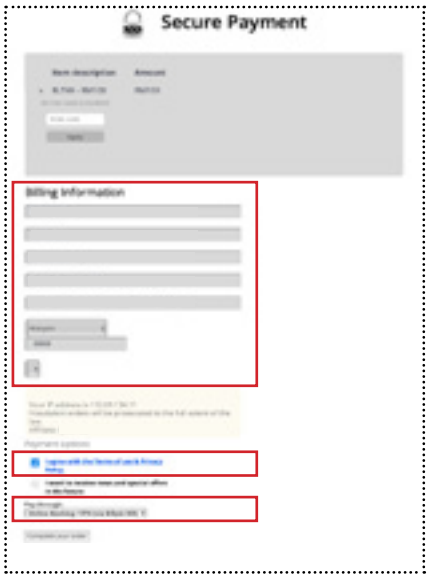

- Isikan butiran anda pada Billing Information. TICK pada **"I agree with the Term of use & Privacy Policy"**
- Pilih cara bayaran. Untuk bayaran Online (BillPlz), pilih **OPTION** seperti di bawah. Klik Complete your order.

(Tim Infokerjaya mematuhi Personal Data Protection Act – PDPA).

3.

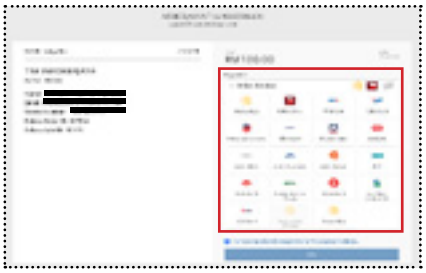

Anda akan di bawa ke laman ini. Pilih **BANK ANDA** untuk transaksi ini (Maybank, CIMB, Bank Islam, BSN, RHB, Alliance Bank dll)

- Setelah pilih bank klik PAY (dalam tutorial ini kita pilih CIMB)

4.

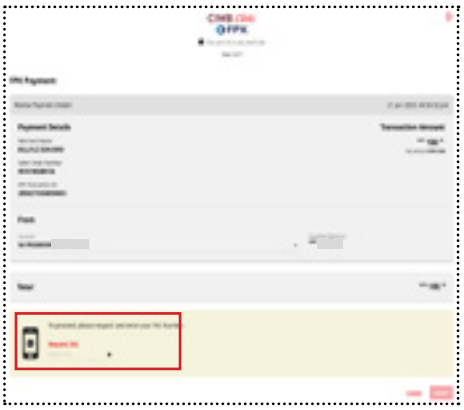

Login ke Perbankan Internet anda, paparan seperti berikut akan dipaparkan. Anda klik Request TAC dan masukkan TAC nombor. Seterusnya, klik ***Submit***

5. Selesaikan pembayaran dalam perbankan anda sehingga lengkap. Kemudian lakukan semakan di dalam emel yang anda isi semasa membuat tempahan untuk menyemak emel akses ke panel download anda.

6. Jika anda tidak menerima akses secara automatik selepas tamat membuat pembayaran secara online (5 - 10 minit), emelkan kepada kami di ***support@rujukankerjaya.com*** untuk kami lakukan semakan tempahan anda.